Czy za każdym razem biedronka Basia idzie najkrótszą drogą? Zaproponuj i zaznacz najkrótszą trasę do każdego z przyjaciół biedronki.

	A	B	C	D	E	F	G	H	I	J
1										
2		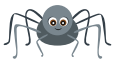								
3										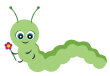
4										
5					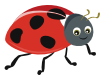					
6										
7										
8								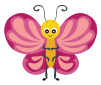		
9		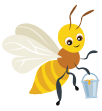								
10										